1 класс
Математика

Равенство. Неравенство

Подготовила
учитель начальных классов
Прозорова Елена Алексеевна

Какие карточки перевернуты?

$2 \ldots 3 = 5$

$3 + \ldots = 4$

$4 - \ldots = 3$

$5 \ldots 1 = 4$

Сравните, используя знаки < >, =:

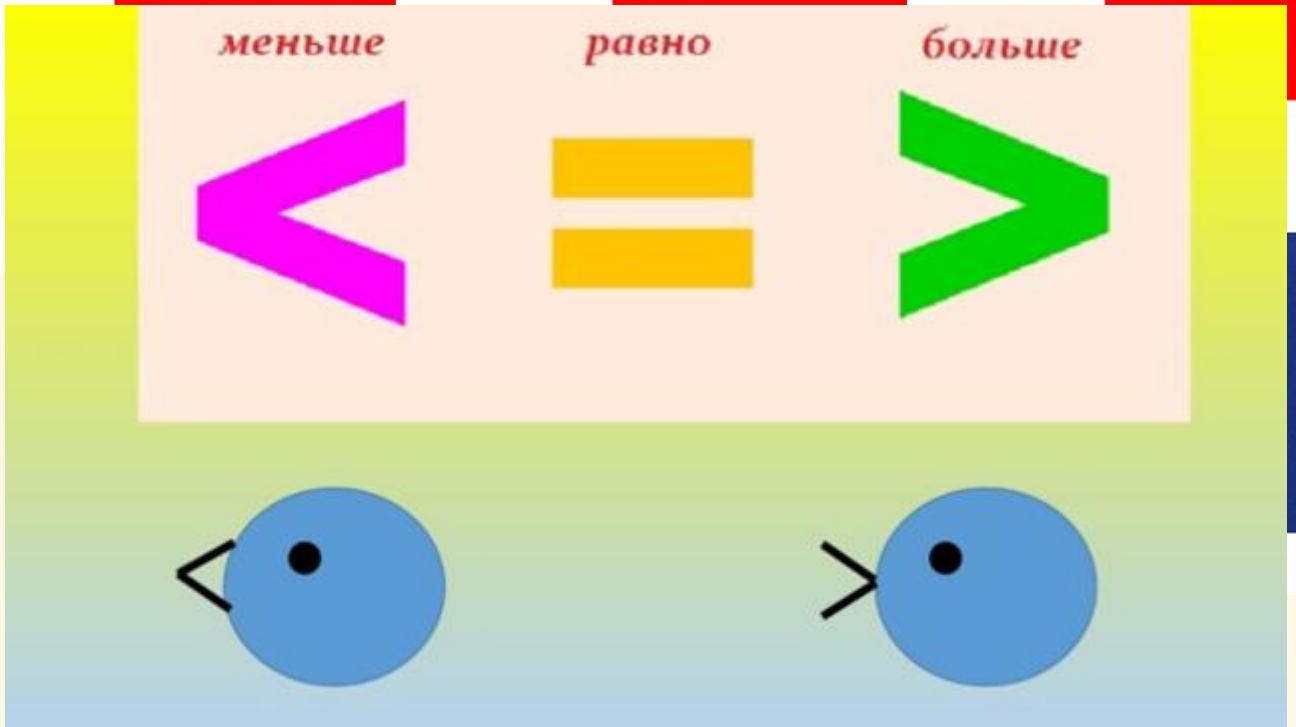

4*5 5*5 5*4

3*4 2*1 3*3

3 = 3

РАВНО

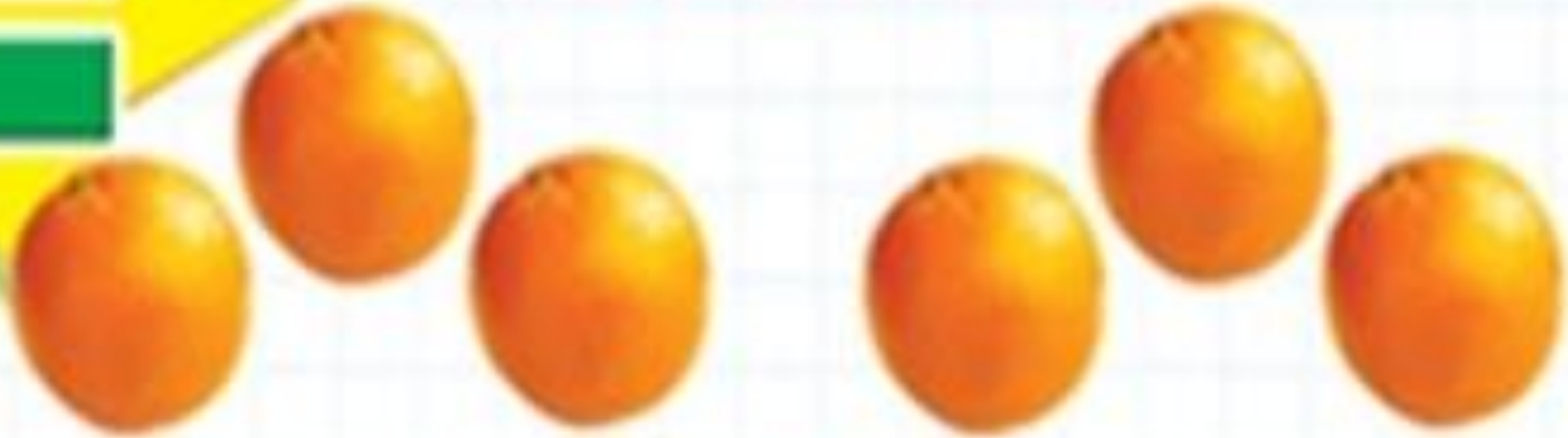

3 = 3

3 РАВНО 3

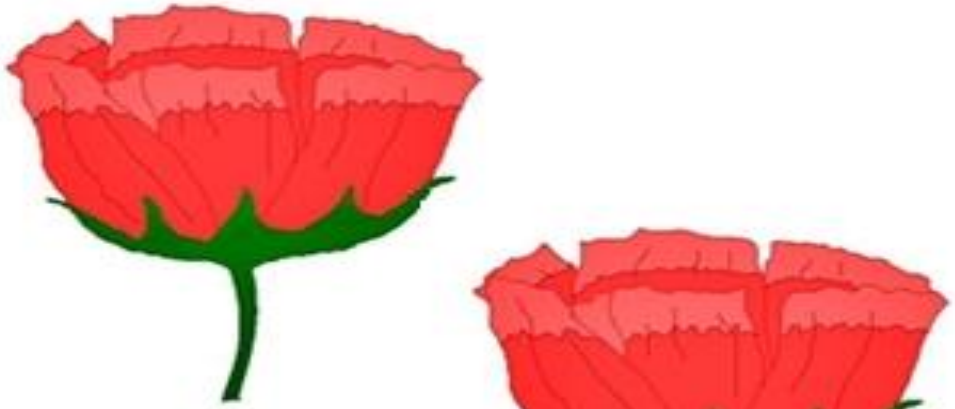

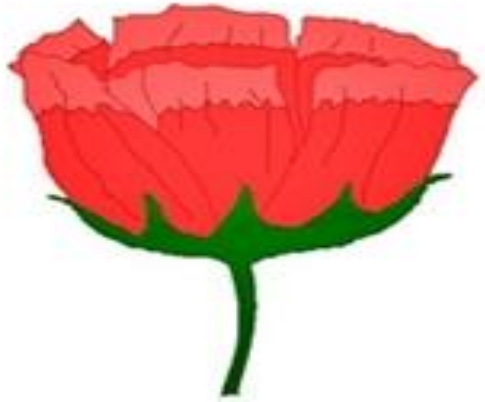

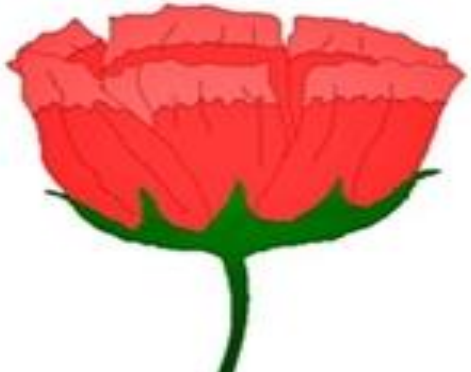

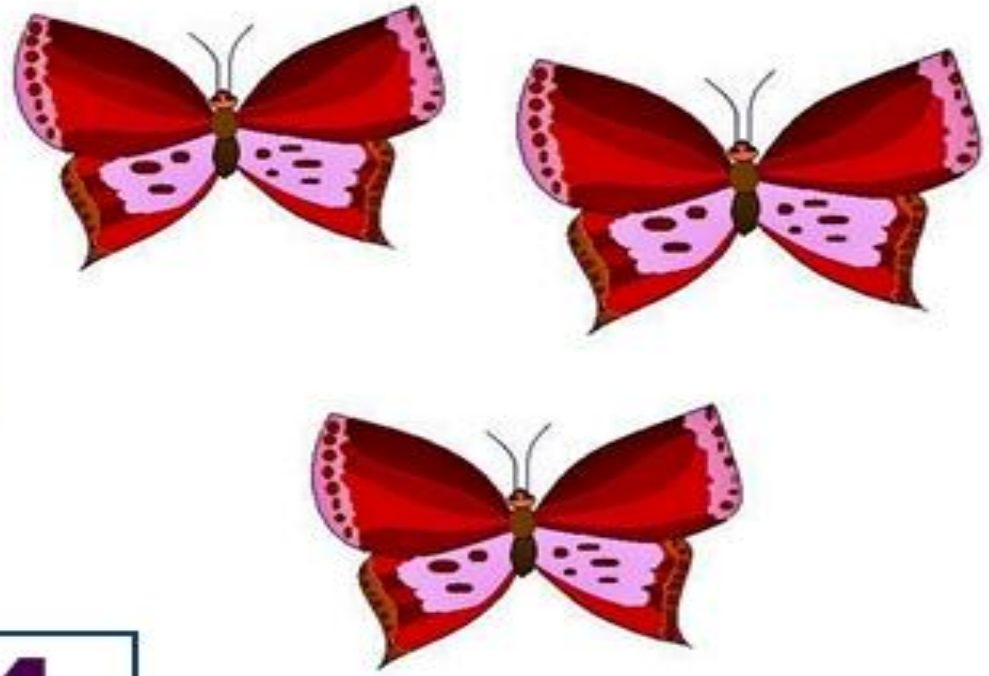

4	=	4

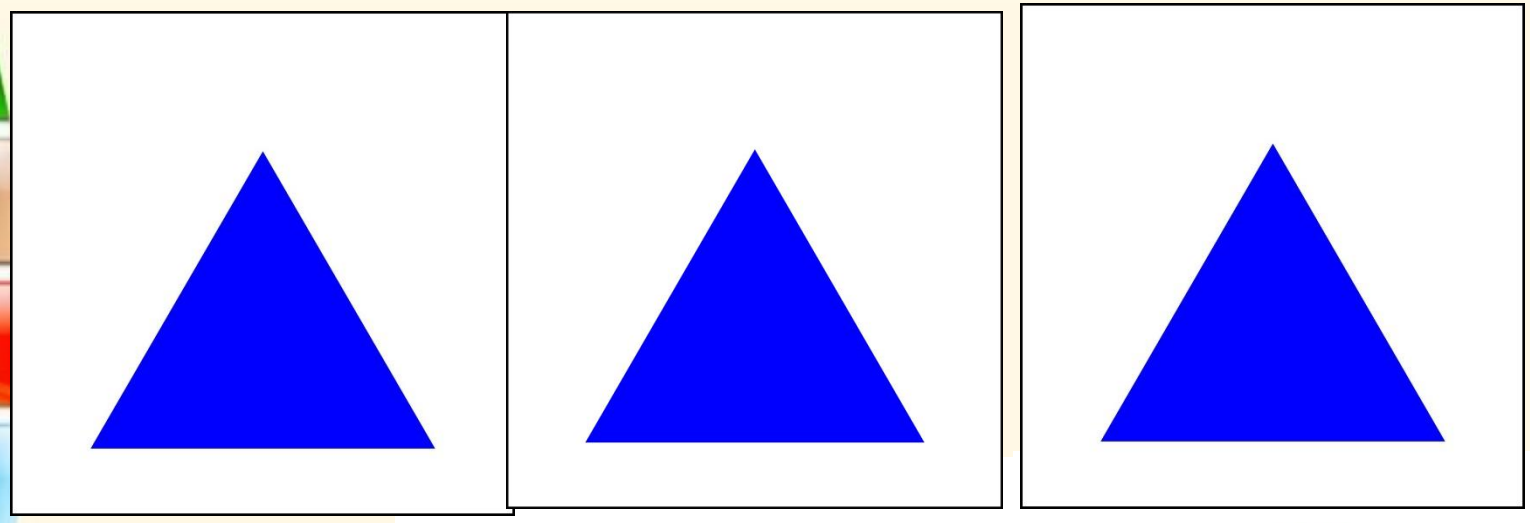

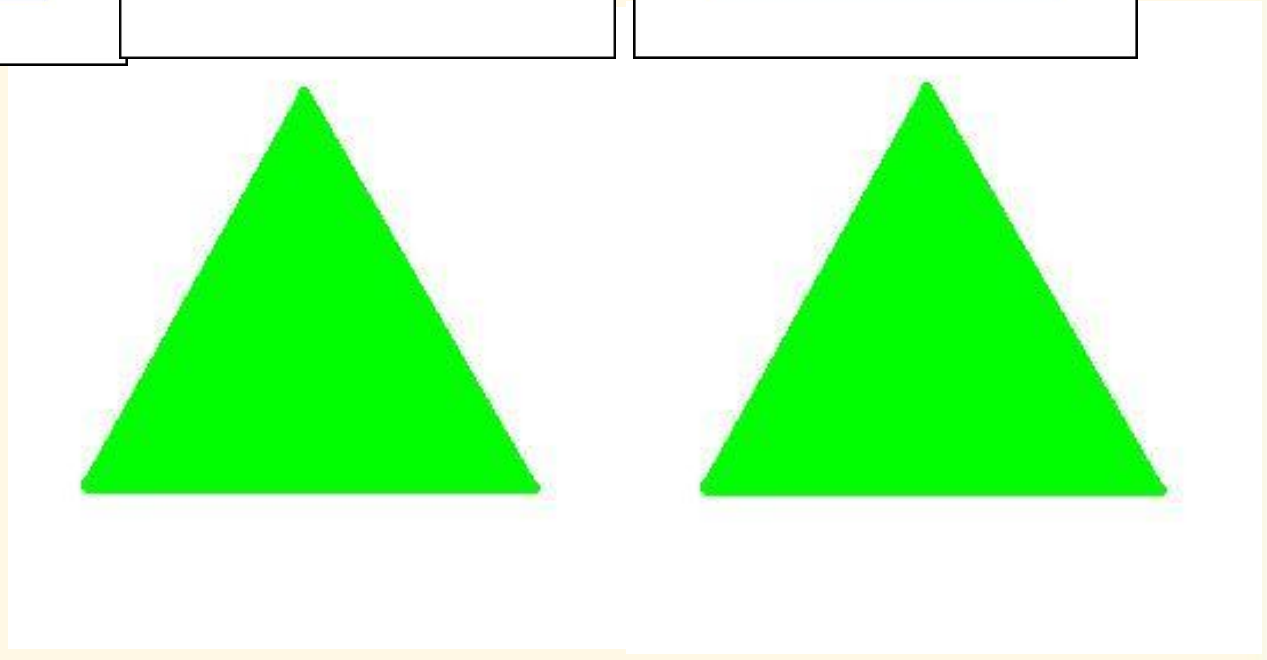

3>2.

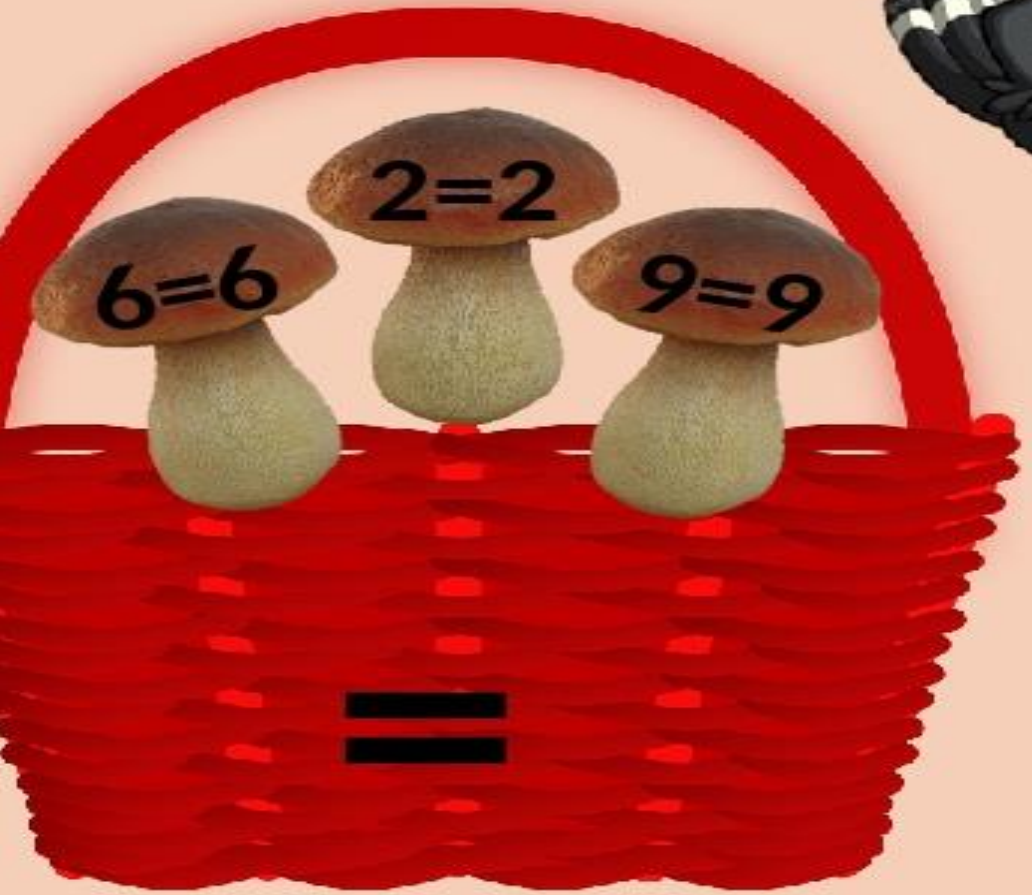

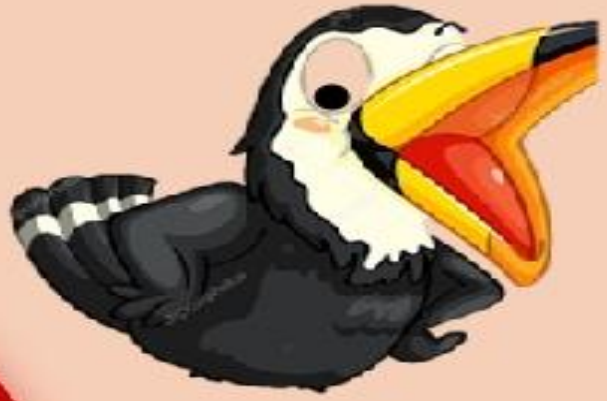

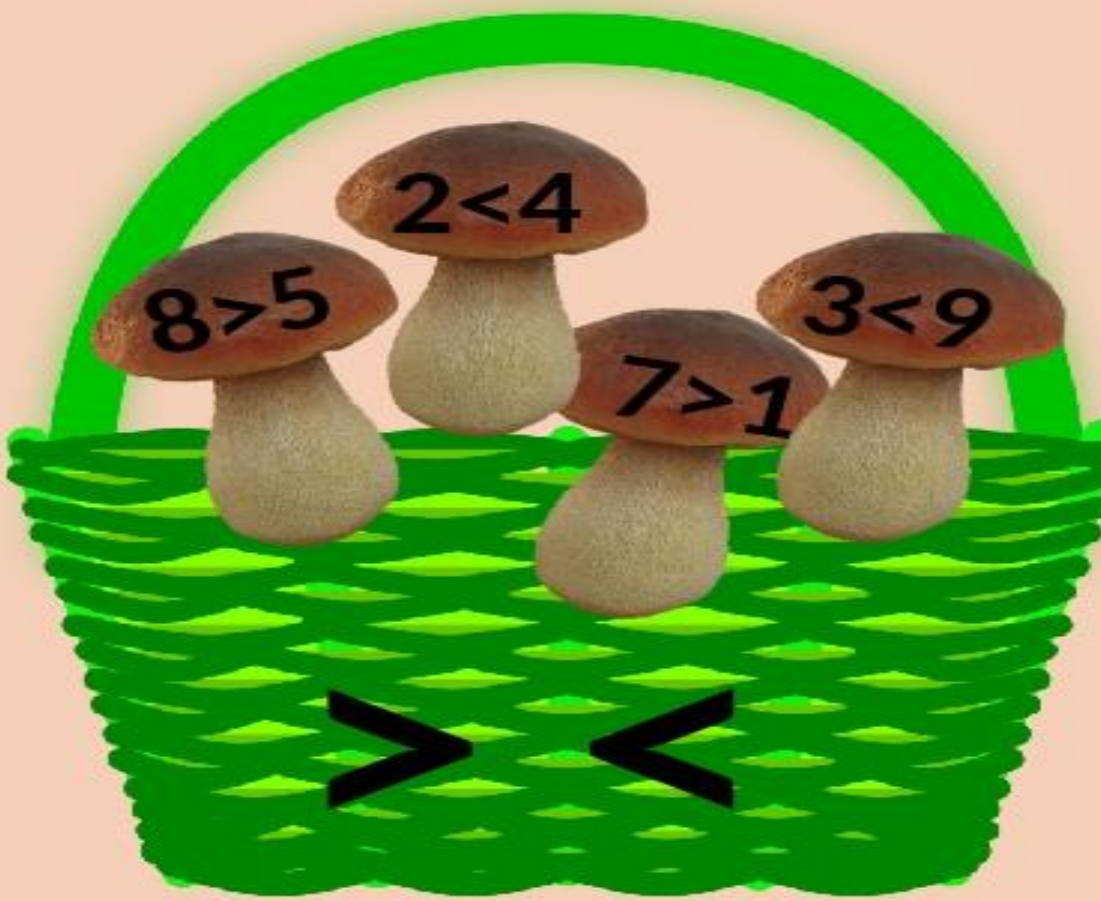

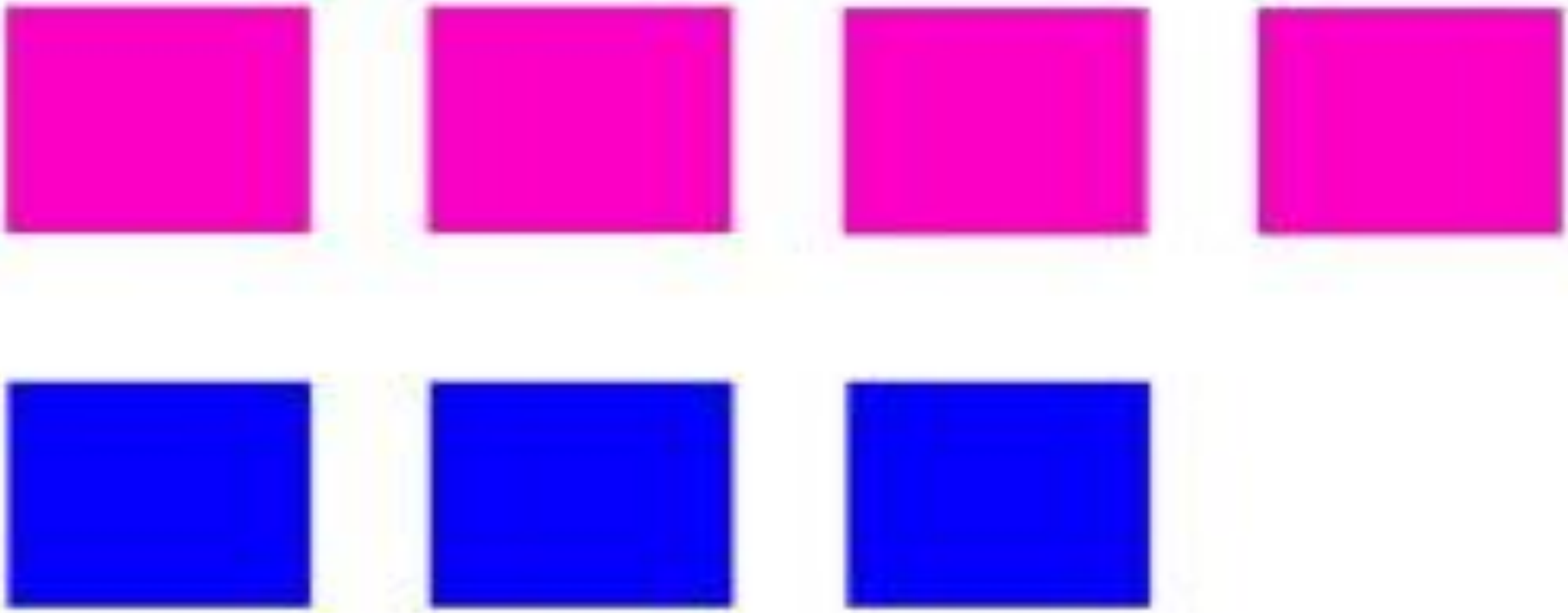

РАВЕНСТВО

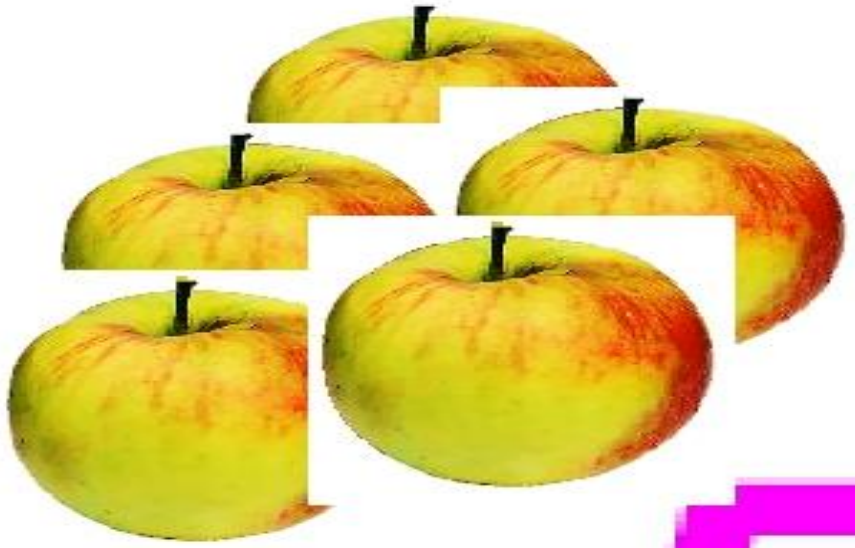

НЕРАВЕНСТВО

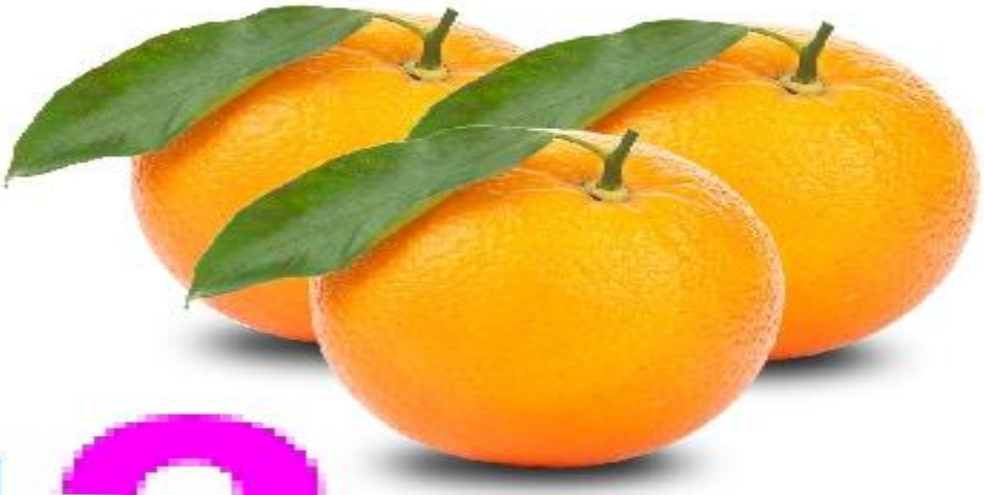

5 □ 3

□ □ □

Определи, какое число больше.

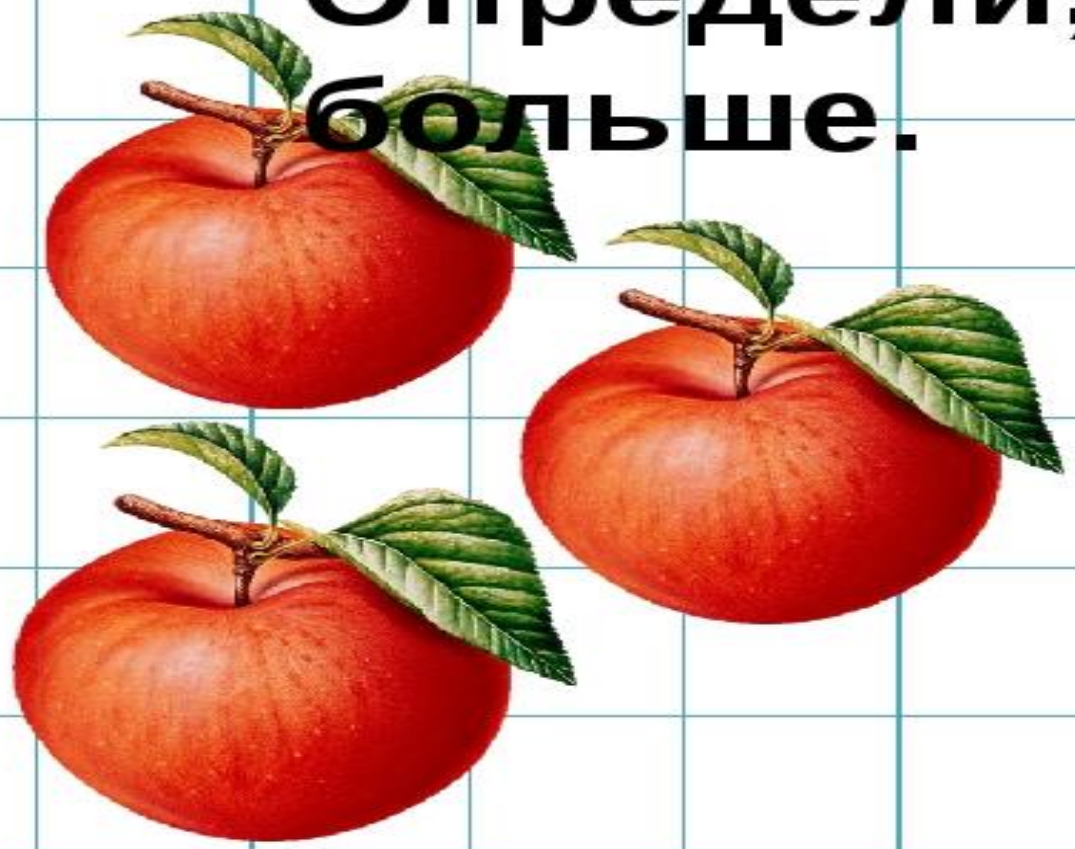

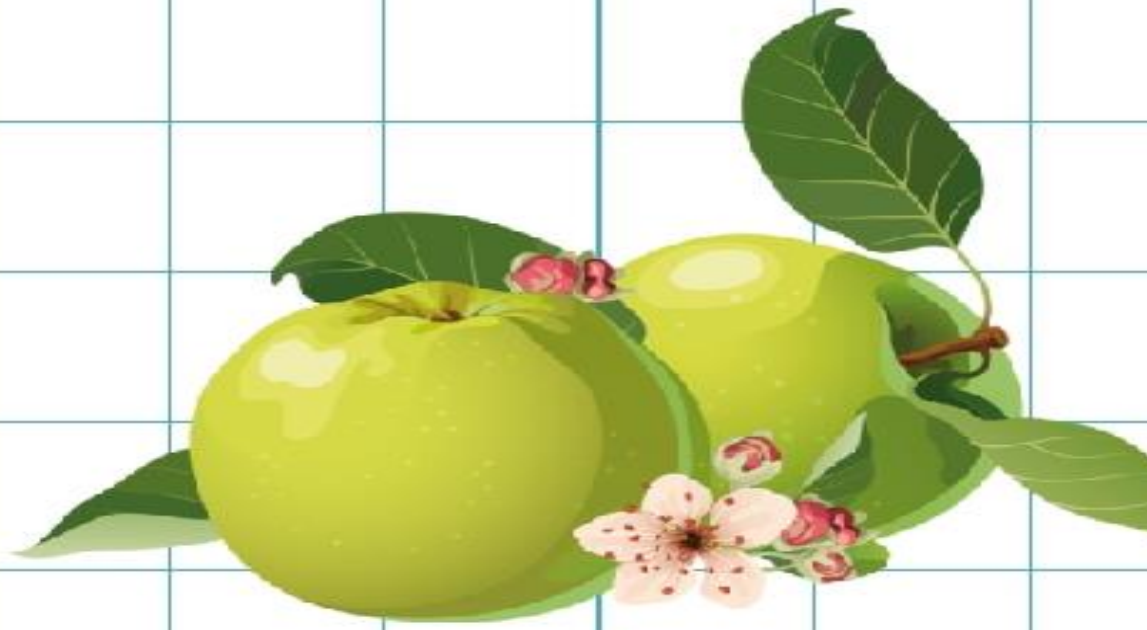

3

2

Определи, какое число меньше.

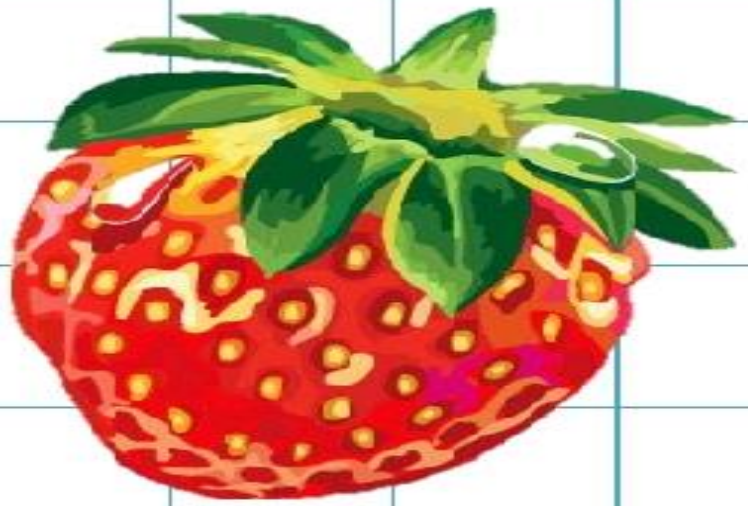

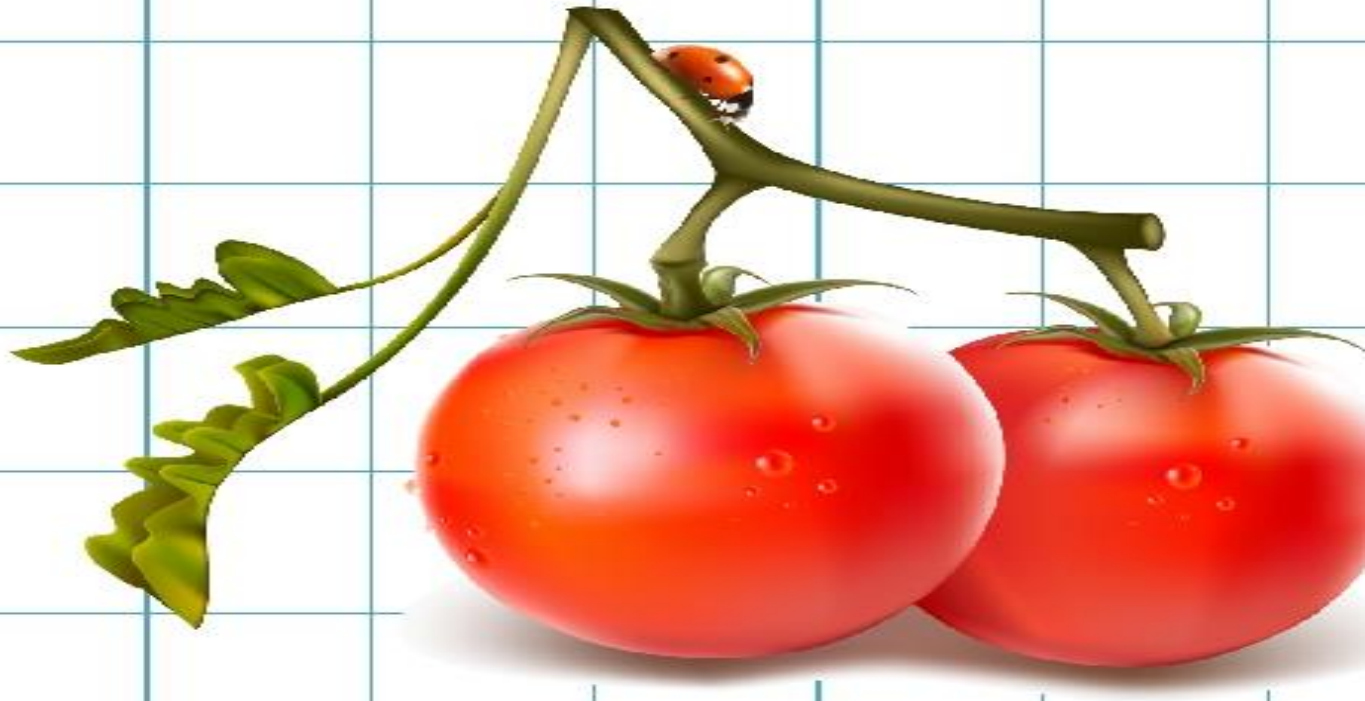

1

2

Определи, какое число меньше.

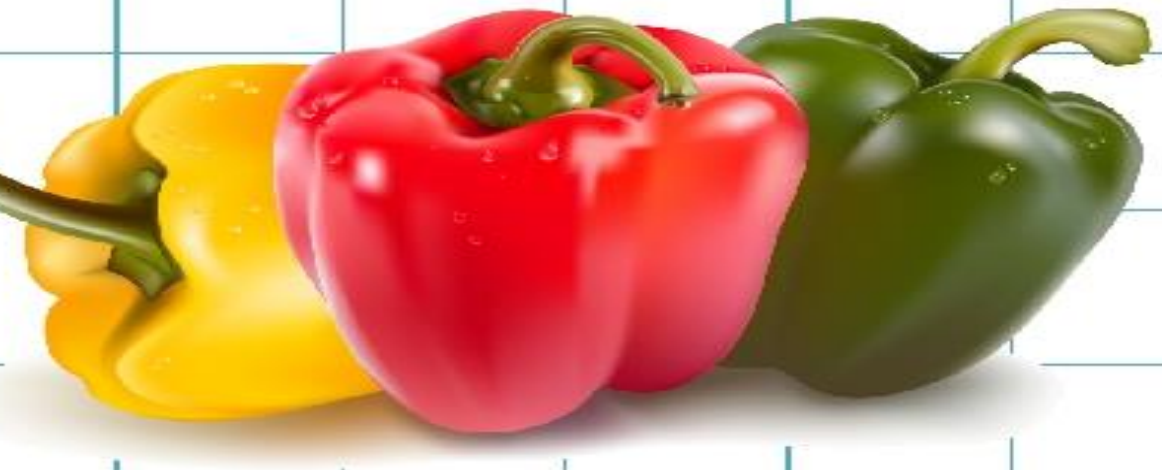

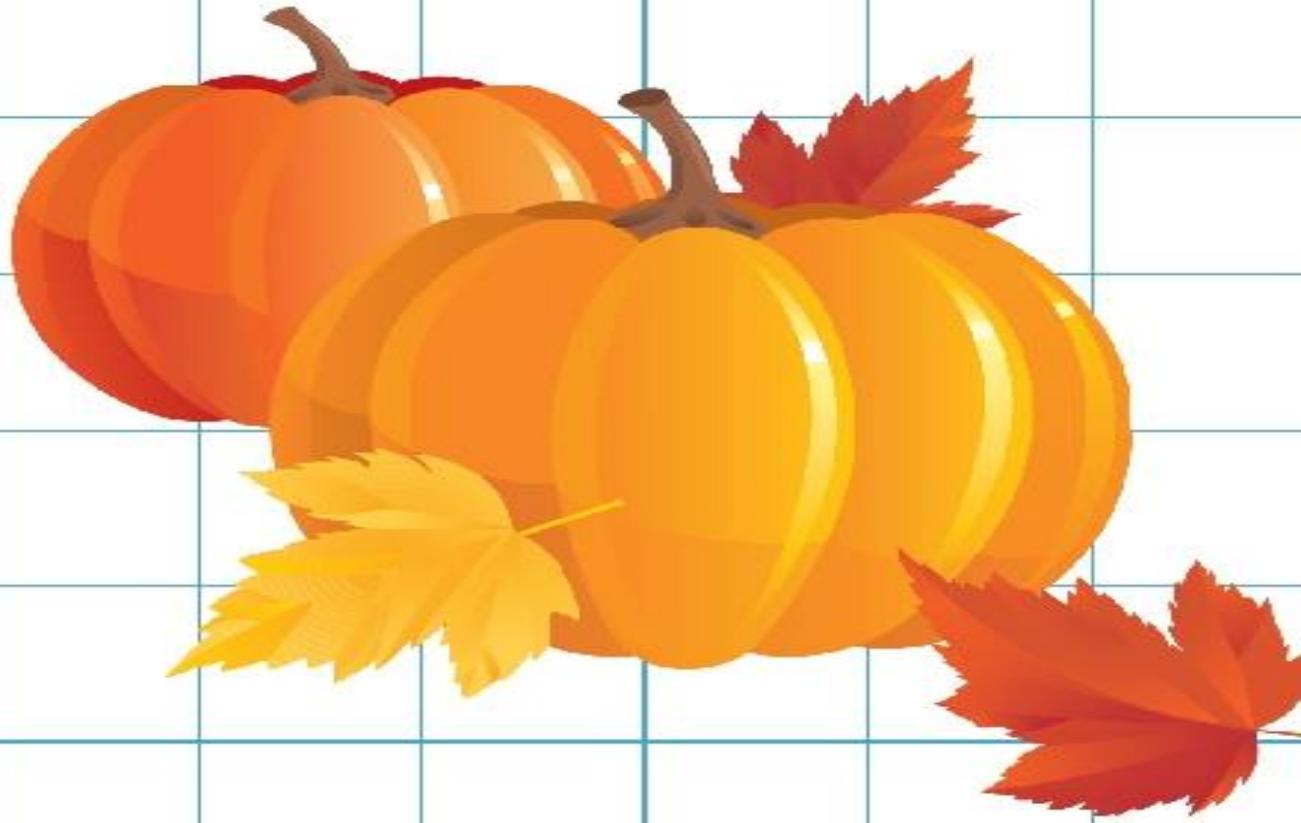

3

2

Поставьте знаки сравнения:

4*3	2*4
1*2	3*3
2*2	3*1

Физкультминутка

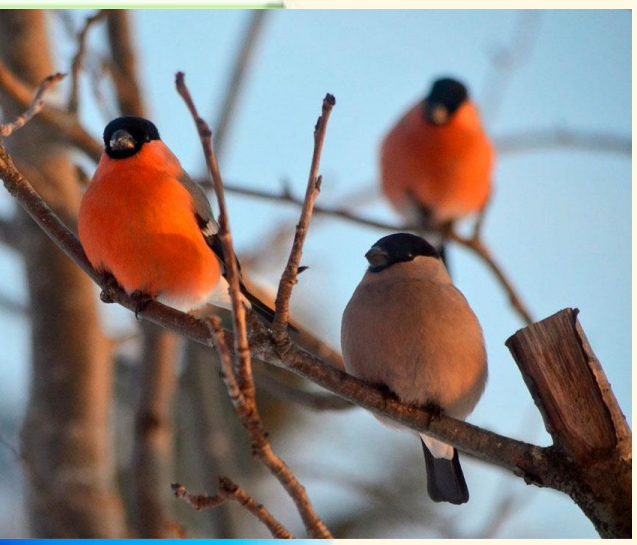

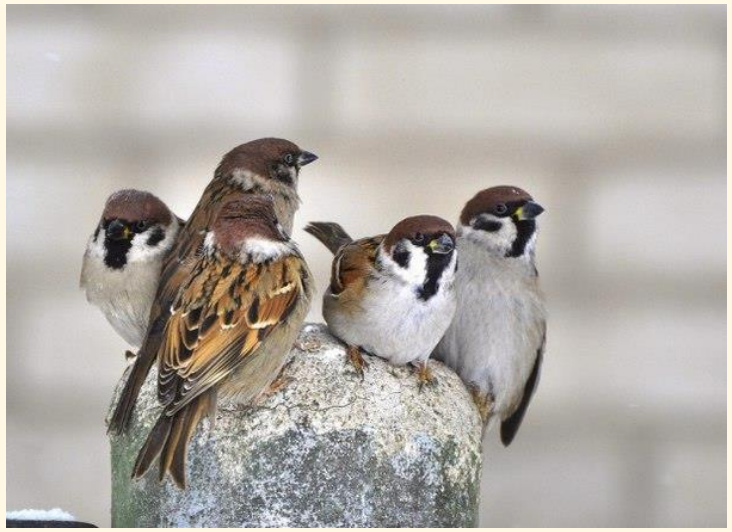

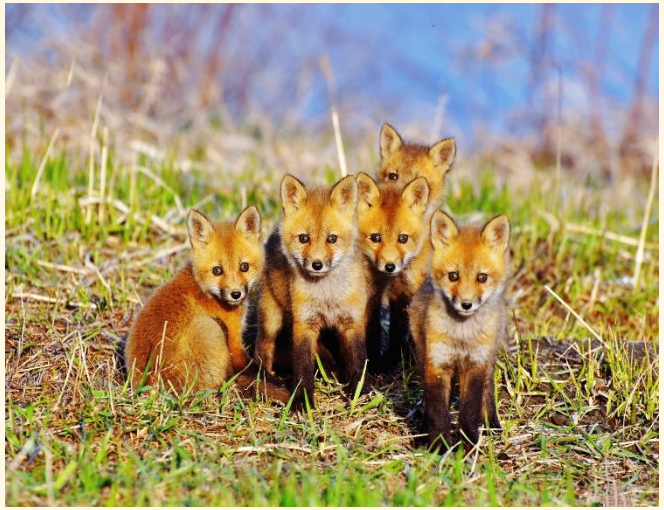

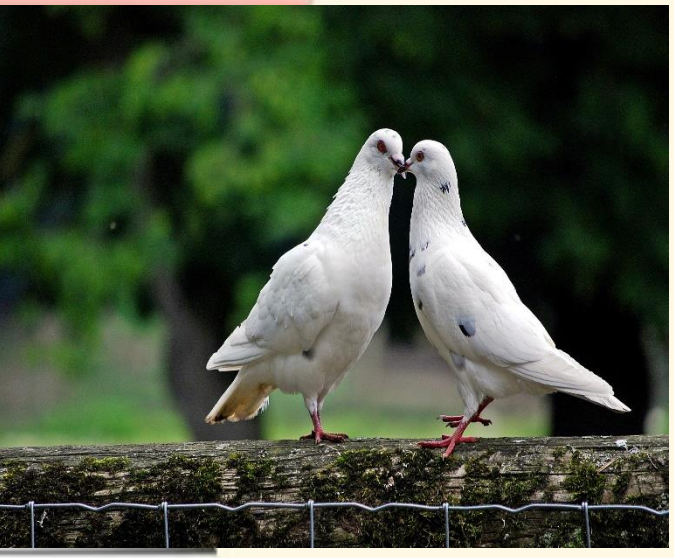

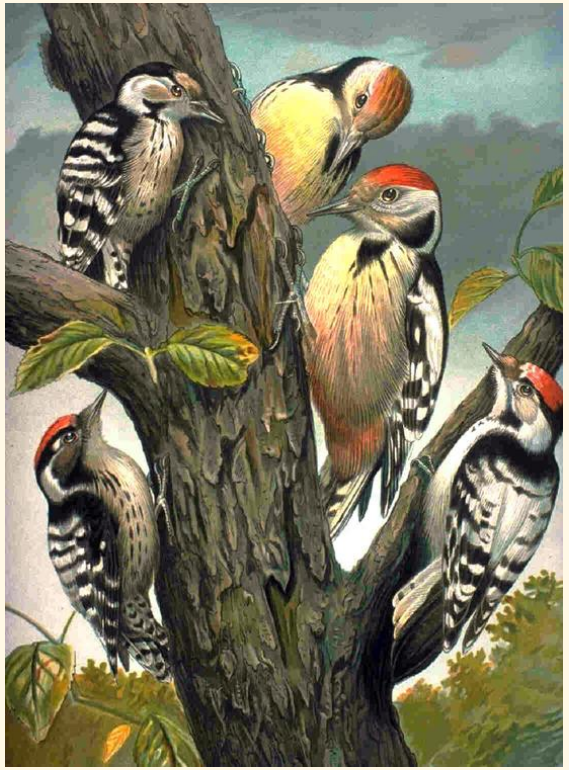

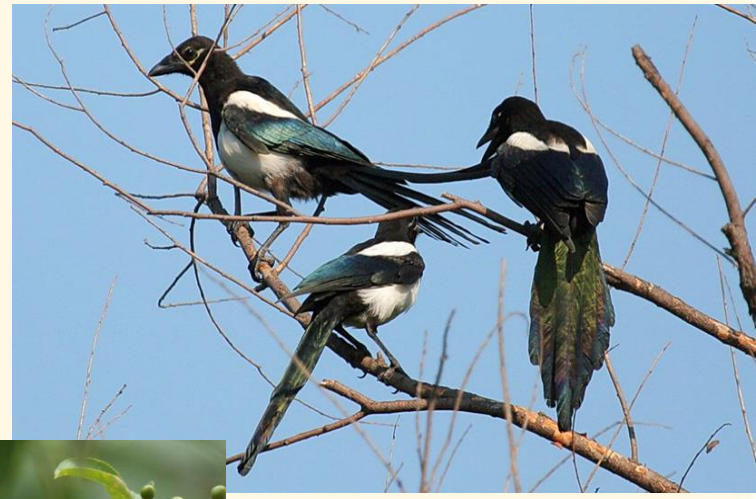

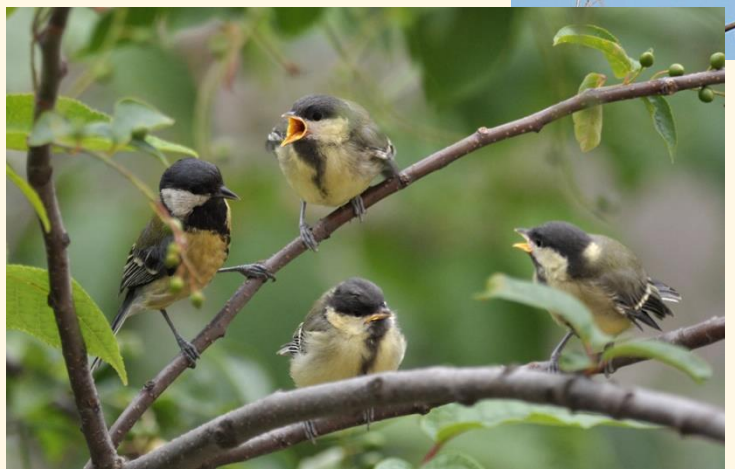

На зарядку солнышко поднимает нас.
Поднимаем руки мы по команде «раз».
А над нами весело шелестит листва,
Опускаем руки по команде «два».

Рефлексия

Дайте оценку своей деятельности на уроке

«Тему хорошо усвоил».

«Надо ещё поработать дома»

«Не понял тему урока»